# verhaaltjessommen niveau LIB M3: deel 1

Juf Joyce Kuenen
Facebook & Samenvooronderwijs

1.

waar staan de getallen
van klein naar groot?

a. 54 35 67 100

b. 25 48 64 59

c. 12 34 51 57

2.

hoeveel is 7 erbij 2 samen?

$$7 + 2 =$$

3.

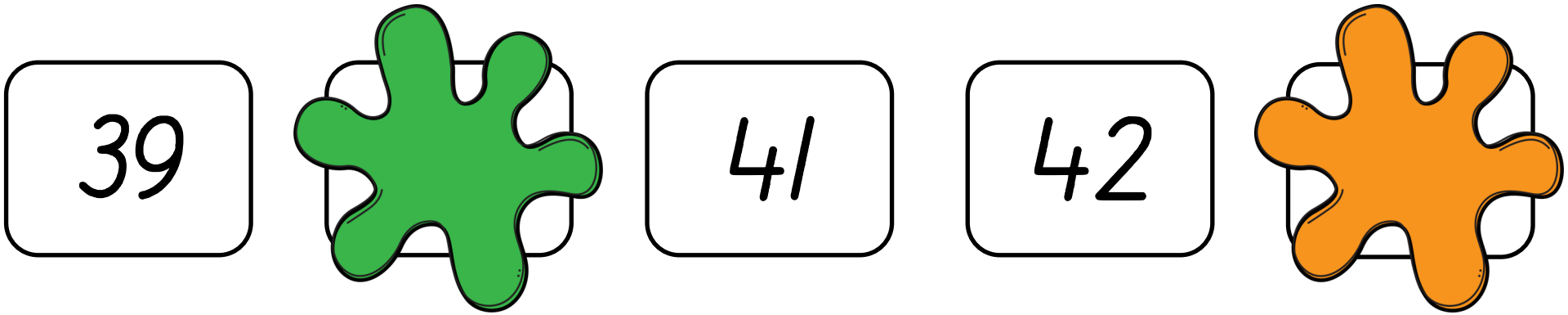

welk getal staat er onder de oranje vlek?

4.

kim heeft 13 sneeuwballen en tim heeft er 7.

hoeveel sneeuwballen zijn dat samen?

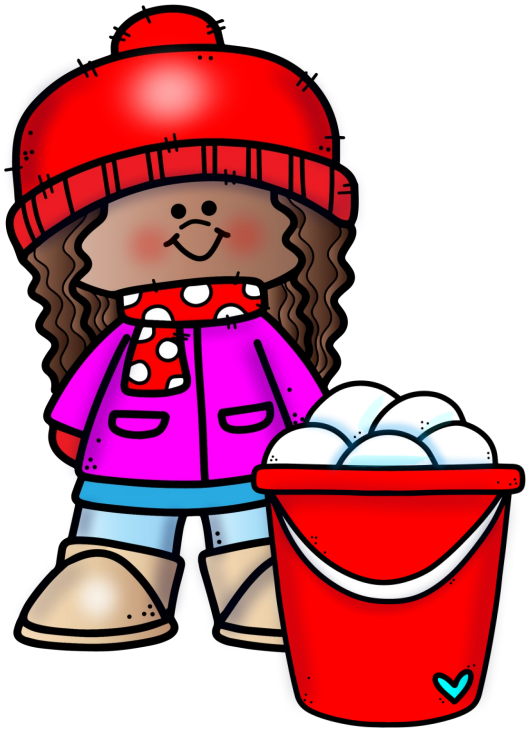

13

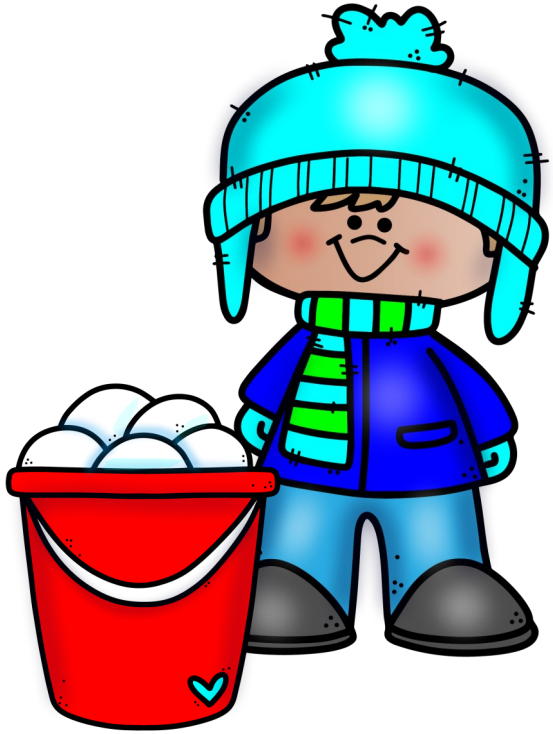

7

5.

19 eraf 9. hoeveel blijft er over?

$$19 - 9 =$$

6.

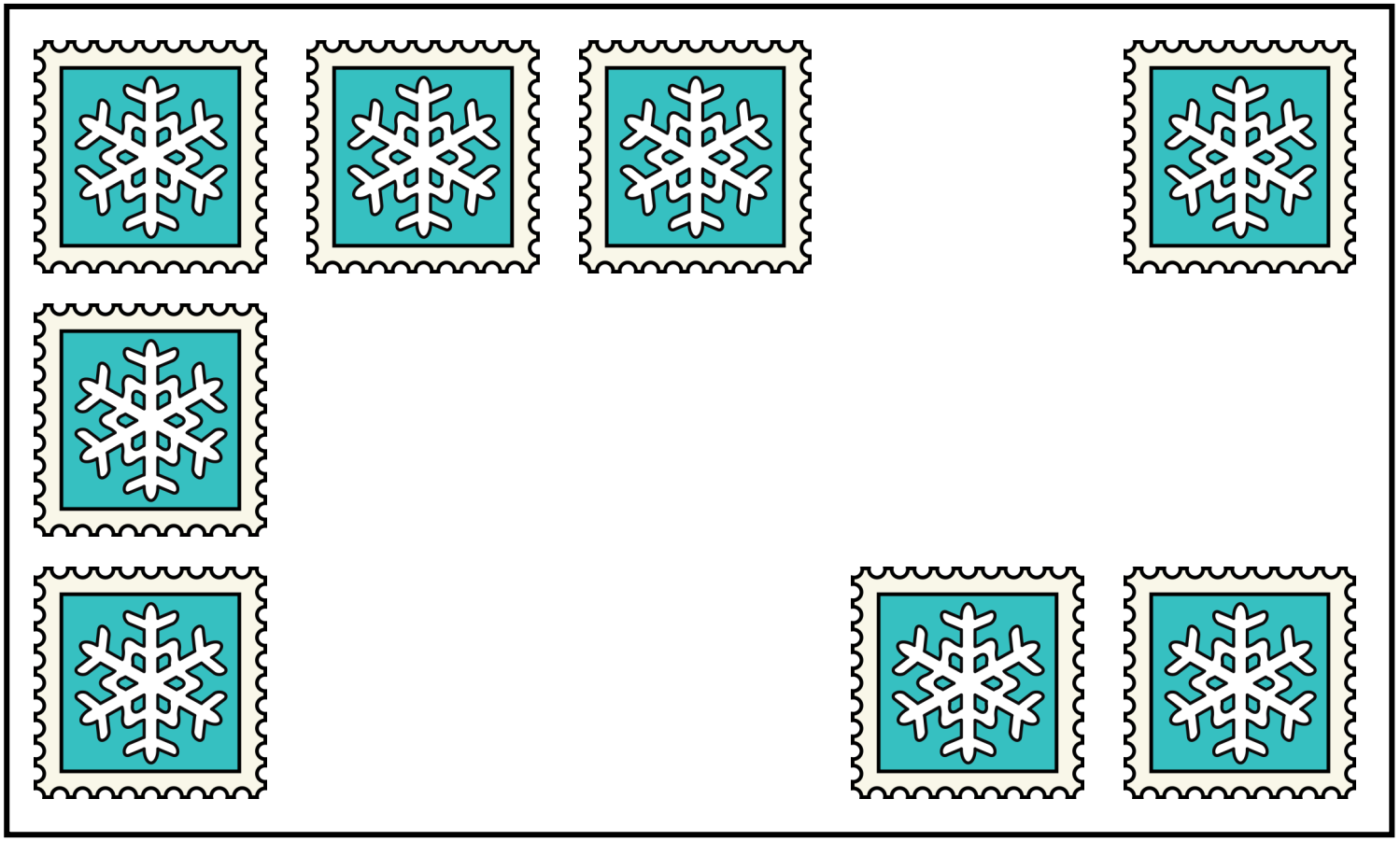

hoeveel postzegels staan er op een vol blad?

7.

14 eraf 6. hoeveel blijft er over?

$$13 - 9 =$$

8.

2 doosjes aardbeien kosten 6 euro.

wat kost 1 doosje?

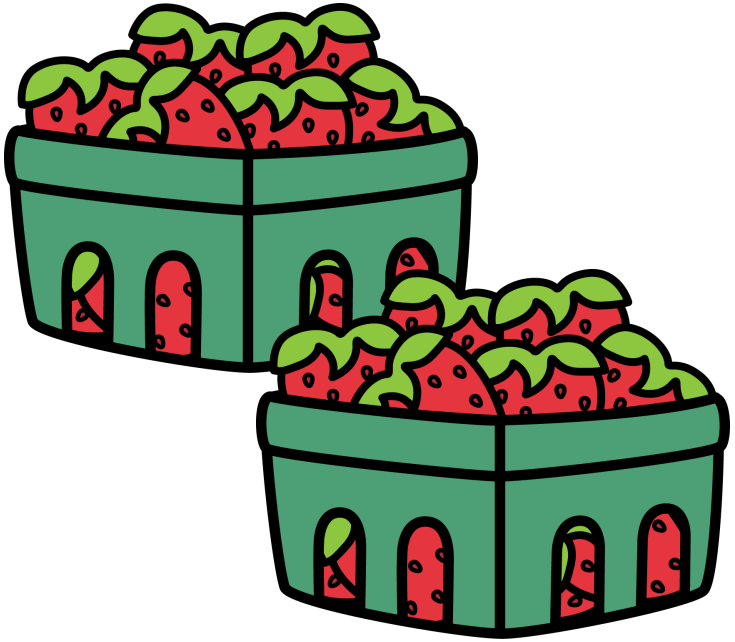

€6

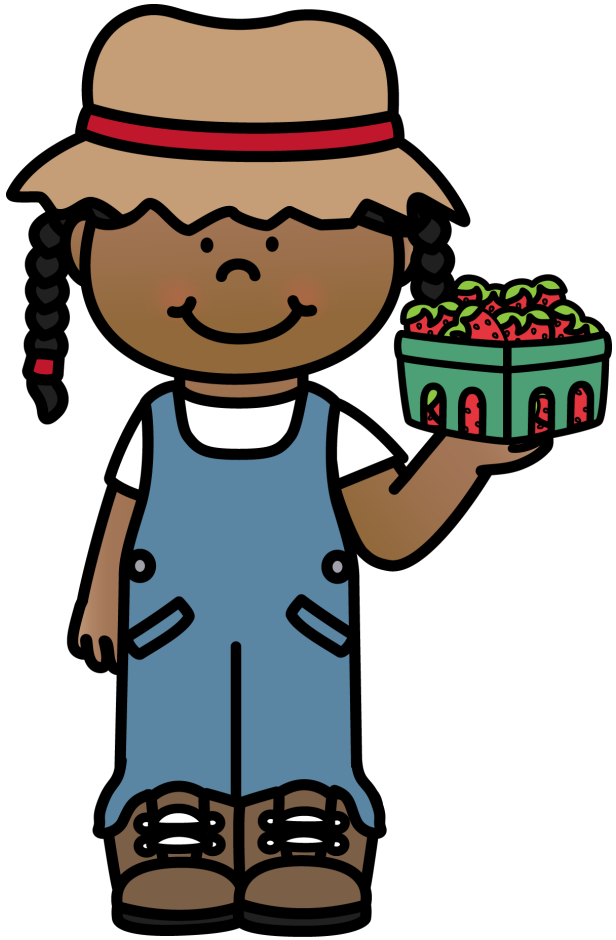

?

9.

hoeveel is 8 erbij 8 samen?

$$8 + 8 =$$

10.

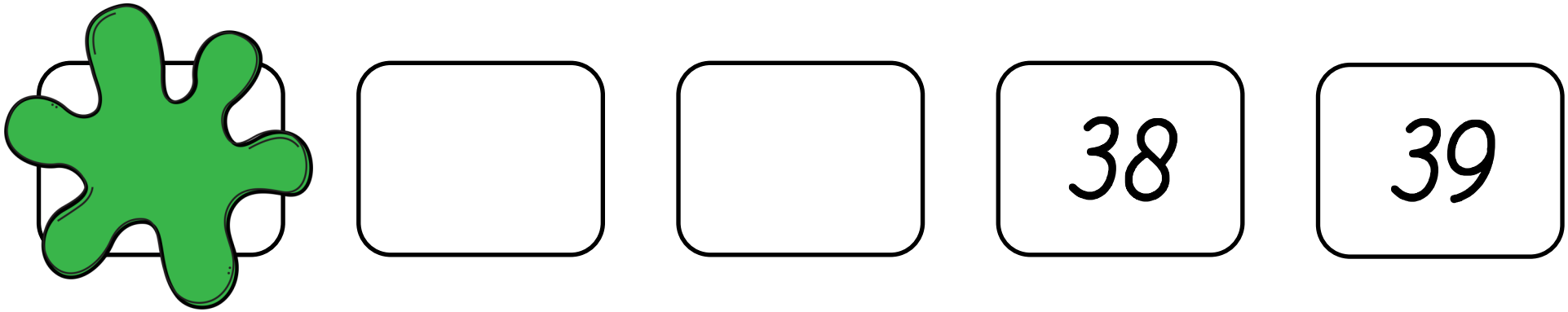

welk getal staat er onder de groene vlek?

11.

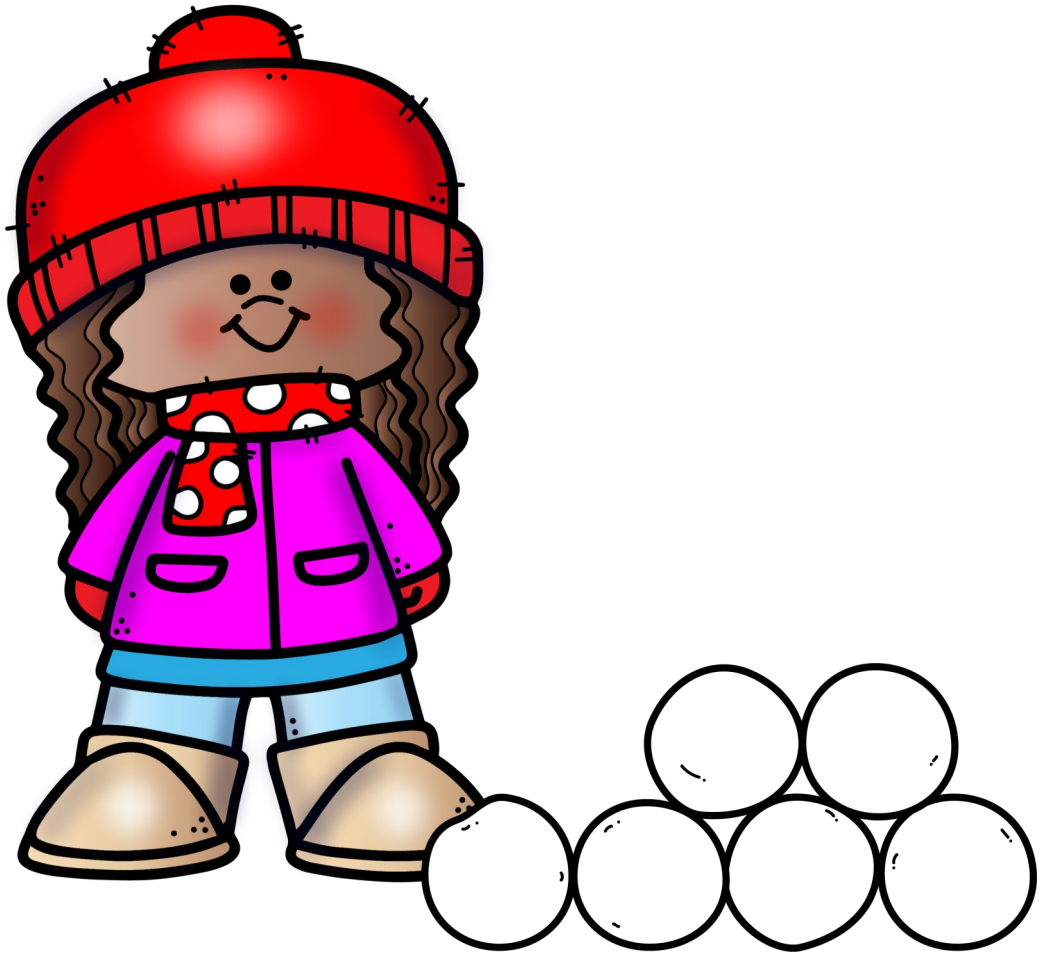

kim wil 9 sneeuwballen maken. ze heeft er al 6 gemaakt. hoeveel moet ze er nog maken?

12.

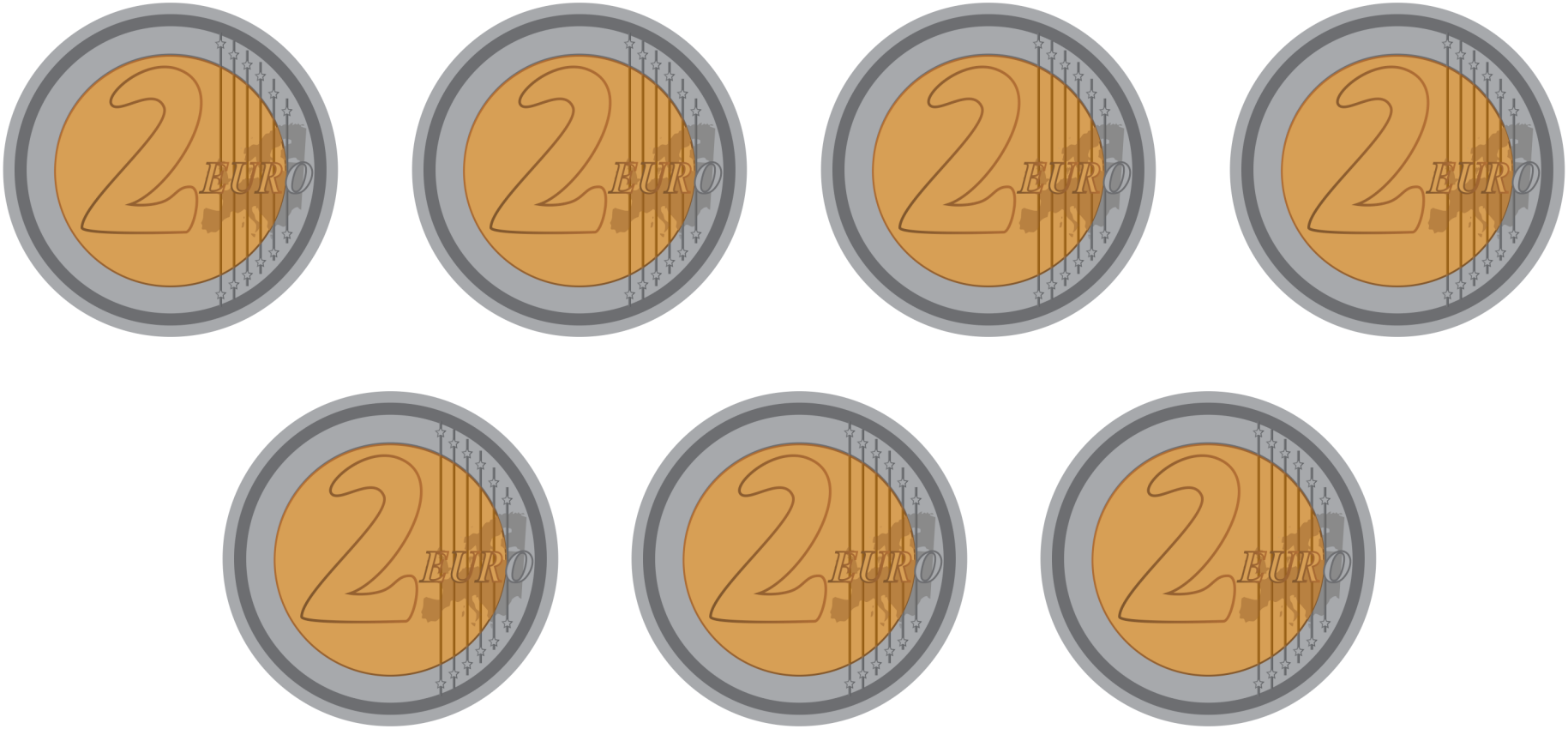

hoeveel euro is dit samen?

13.

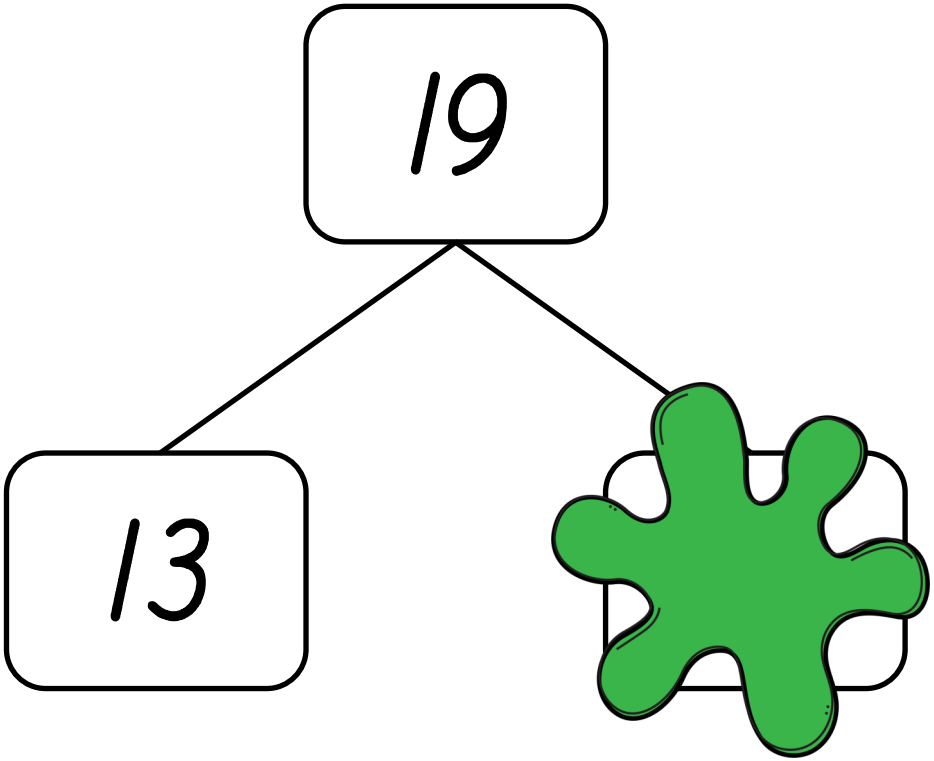

19 kun je splitsen in 12 en ?

welk getal staat onder de groene vlek?

14.

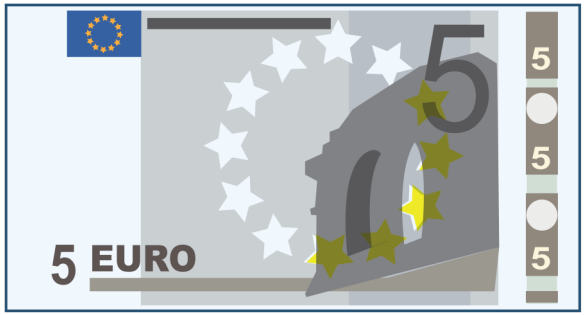

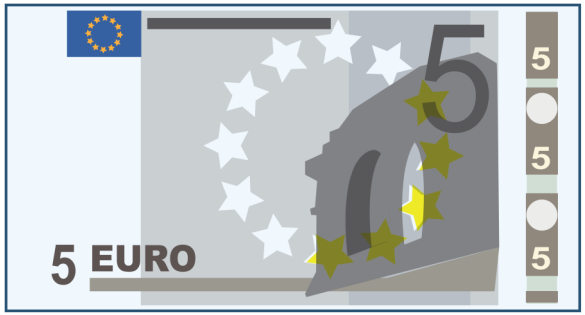

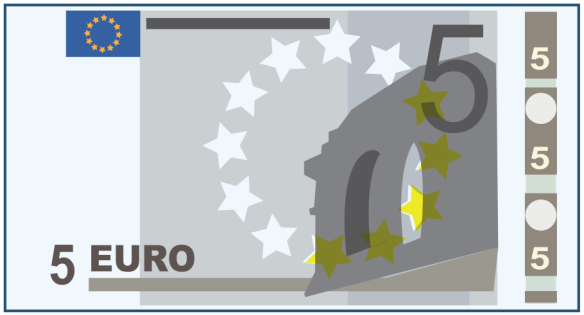

tim heeft 3 briefjes van 5 euro.

hoeveel euro heeft hij?

15.

hoeveel is 17 erbij 5 samen?

$$18 + 5 =$$

16.

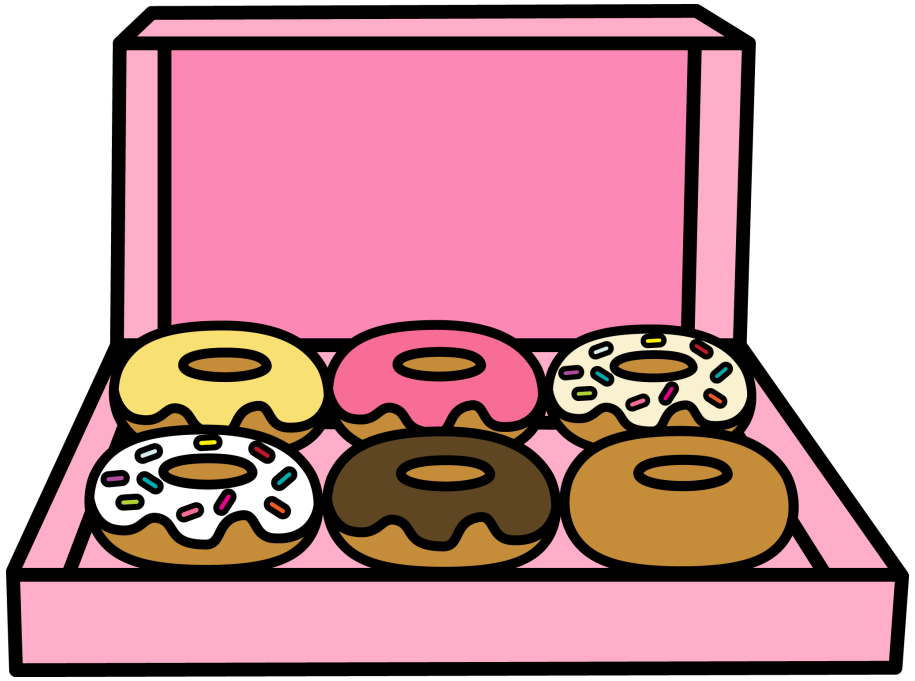

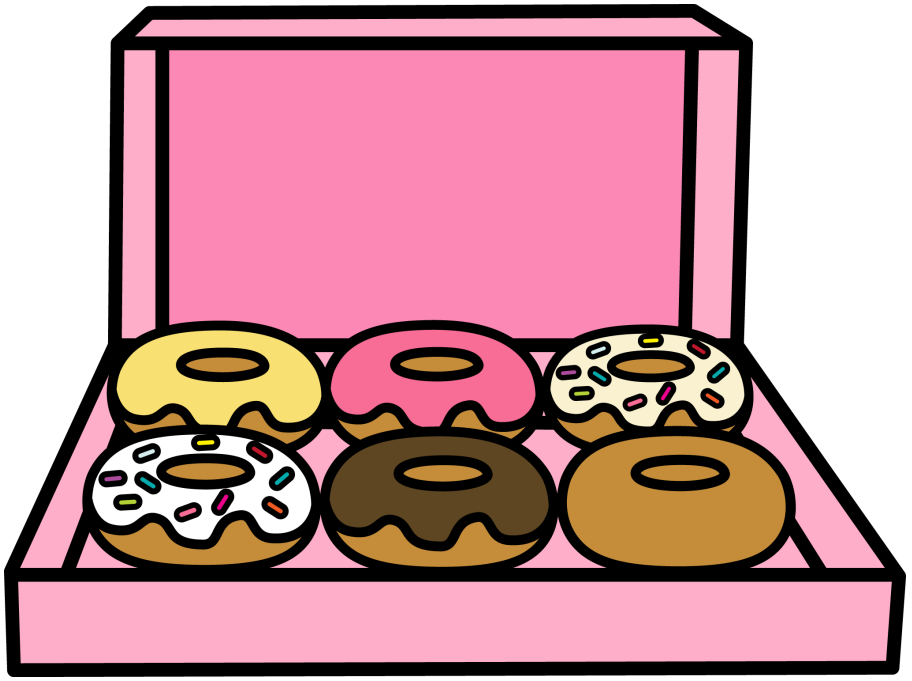

tim heeft 12 donuts. hij eet er elke dag 2.
na hoeveel dagen zijn de donuts op?

17

in het doosje zaten 17 aardbeien.
kim heeft er 3 opgegeten.
hoeveel aardbeien er nog in het doosje?

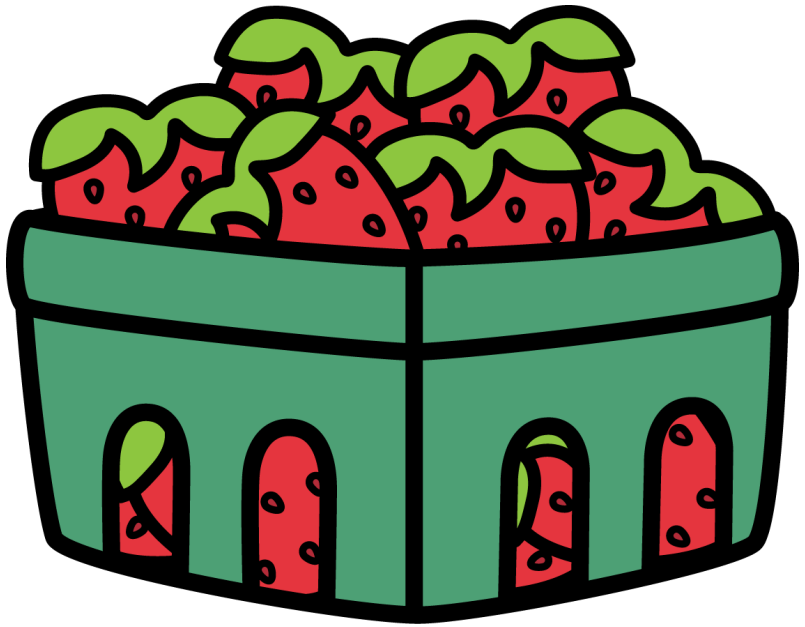

17

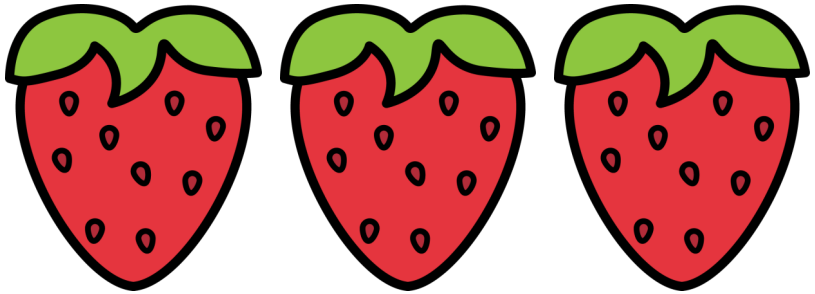

3

18.

kim heeft 6 sneeuwballen en tim heeft er 9.

hoeveel sneeuwballen zijn dat samen?

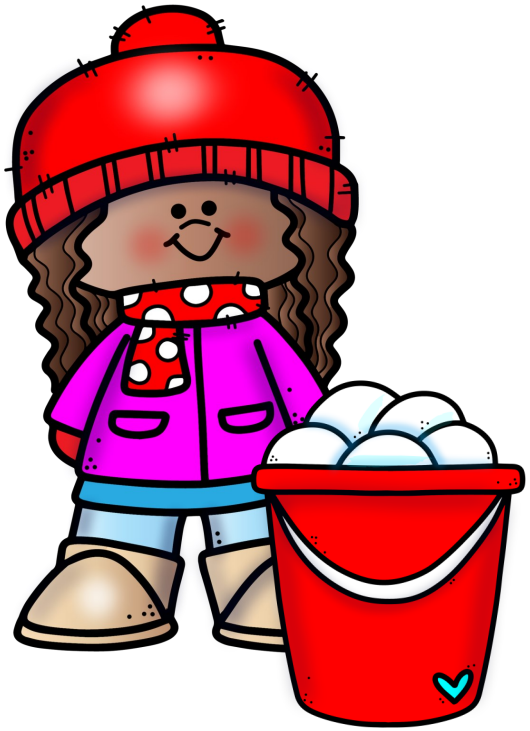

6

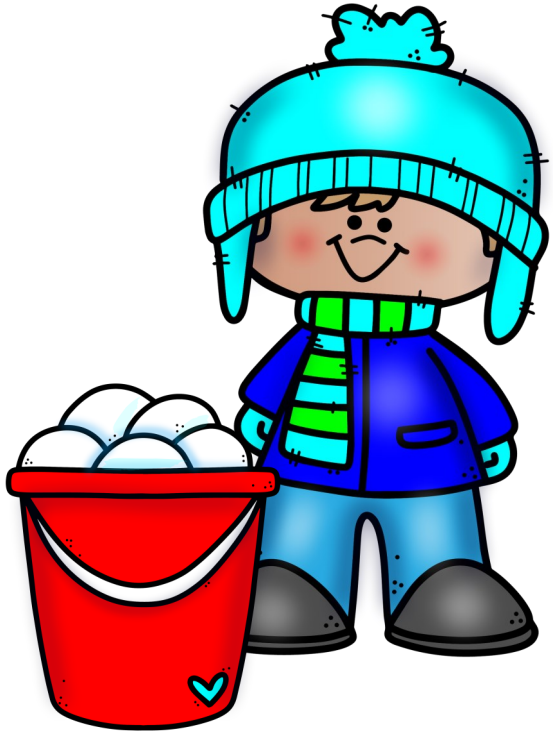

9

19.

tel met sprongen van 5.

welk getal staat er onder de groene vlek?

| | | | | |
|---|---|---|---|---|
| 5 | 10 | | | 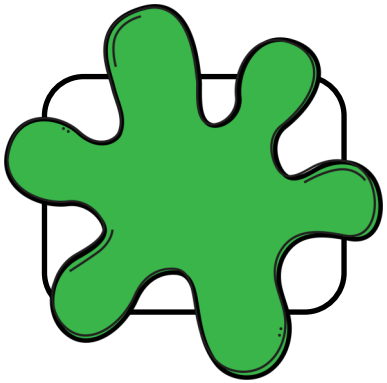 |

20.

de boer heeft 9 doosjes fruit.
ze heeft 6 doosjes aardbeien. de rest zijn doosjes bessen. hoeveel doosjes bessen heeft ze?

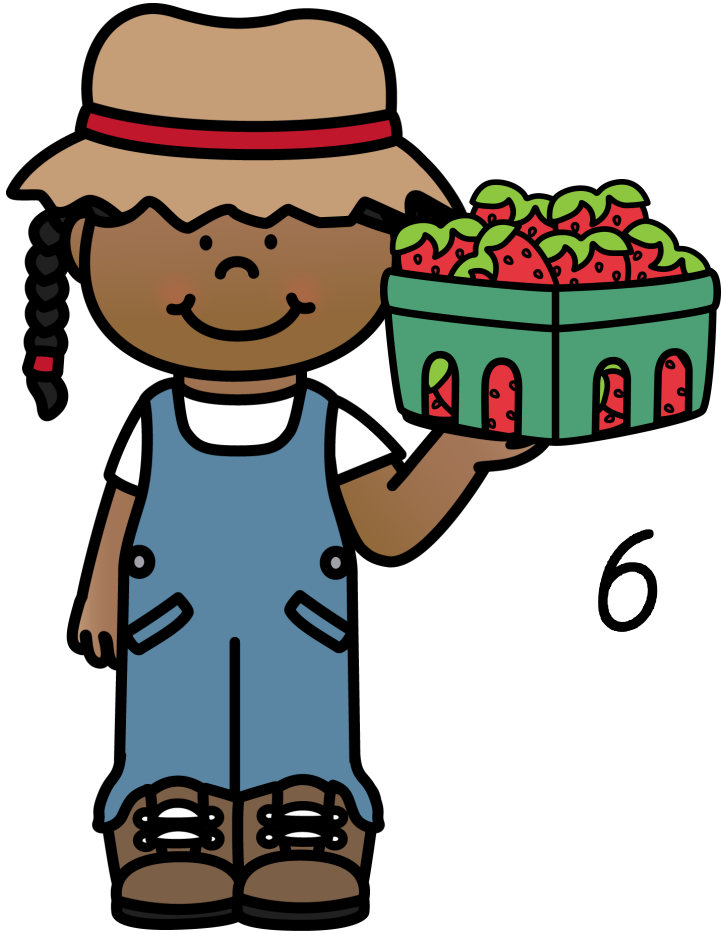

6

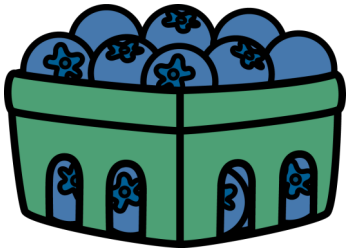

?

| | | | |
|---|---|---|---|
| 1. | 6. | 11. | 16. |
| 2. | 7. | 12. | 17. |
| 3. | 8. | 13. | 18. |
| 4. | 9. | 14. | 19. |
| 5. | 10. | 15. | 20. |